INVESTICE DO ROZVOJE VZDĚLÁVÁNÍ

Základní škola T. G. Masaryka, Studénka, ul. 2. května 500, okres Nový Jičín	
Číslo projektu: CZ.1.07/1.4.00/21.1489	Označení vzdělávacího materiálu: VY_32_INOVACE_CAJS.5.19
Autor: Eva Kutálková	Vzdělávací oblast:Člověk a jeho svět
Předmět:Člověk a jeho svět	Ročník: pátý
Téma hodiny: Povrch a vodstvo Evropy	
Využití vzdělávacího materiálu: Orientace na slepé mapě Evropy. Opakování učiva	
Ověření ve výuce	
Datum: 18.1.2012	Třída: 5.

EVROPA -1.část

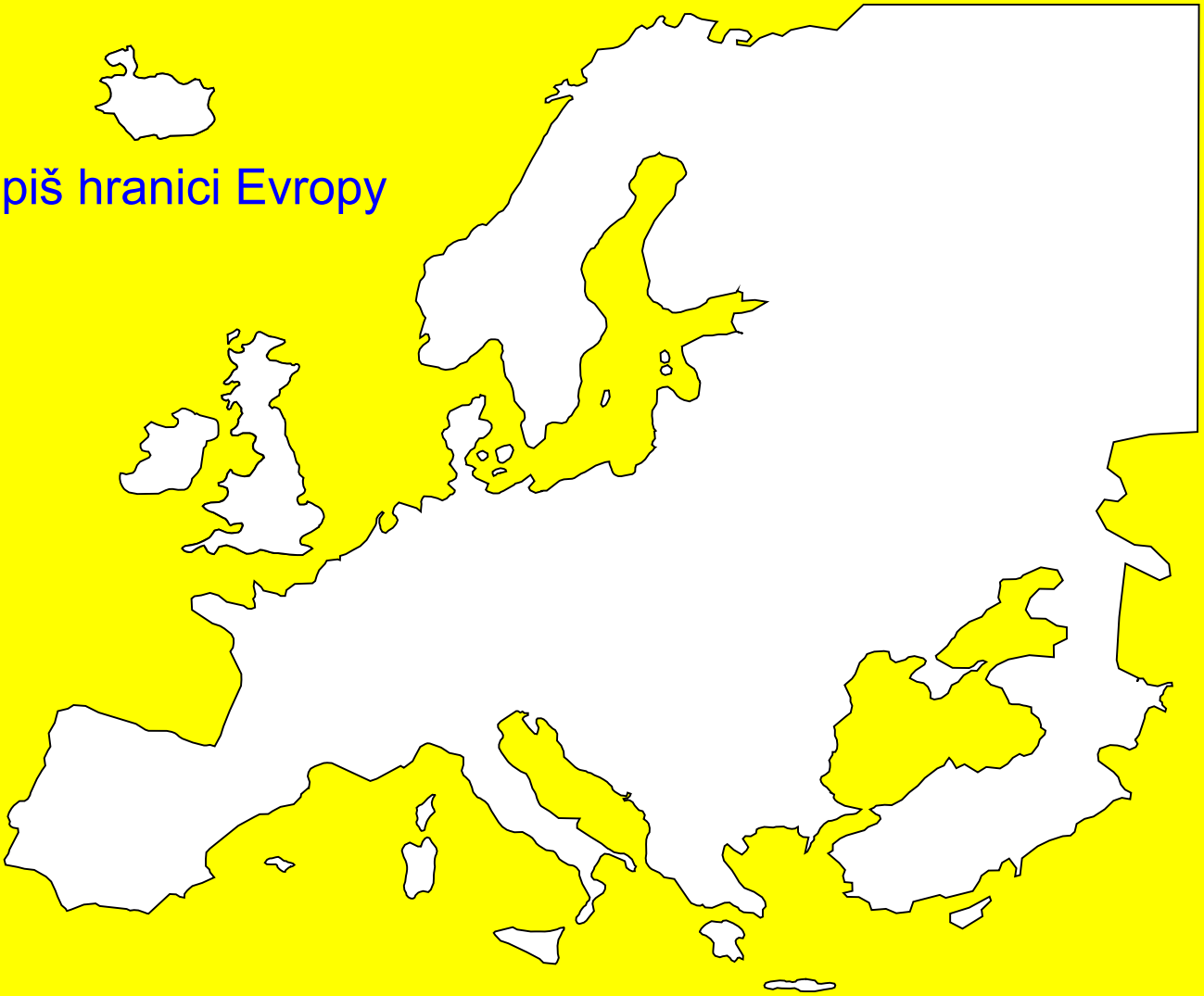

Popiš hranici Evropy

STÁTY EVROPY

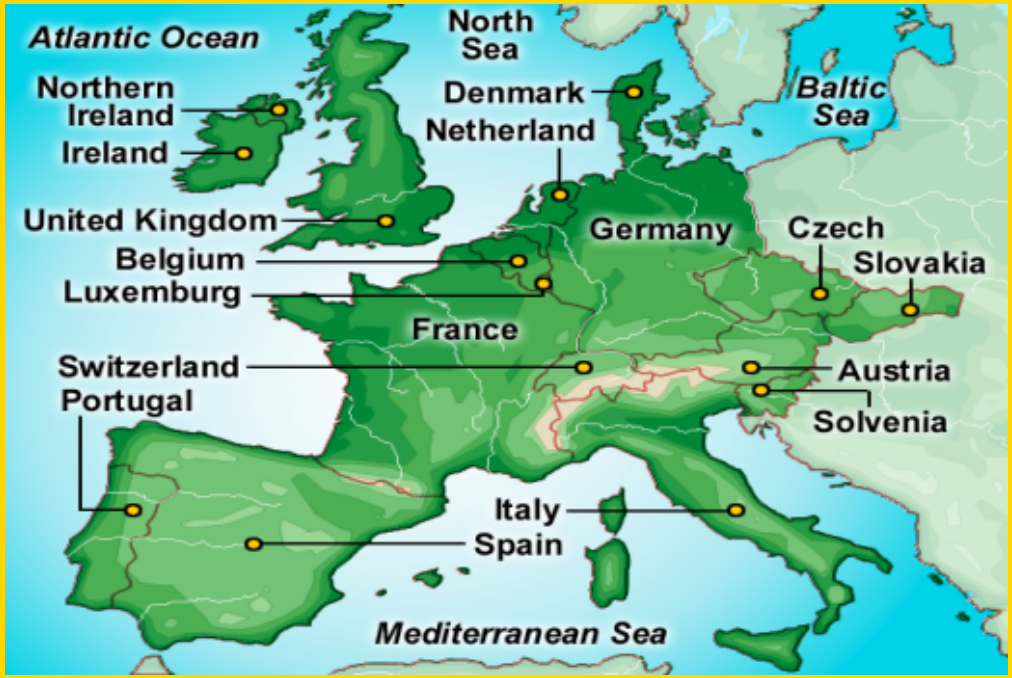

ÚKOL : porovnej velikosti států Evropy podle této mapky

Zařaď do mapy poloostrovy Evropy

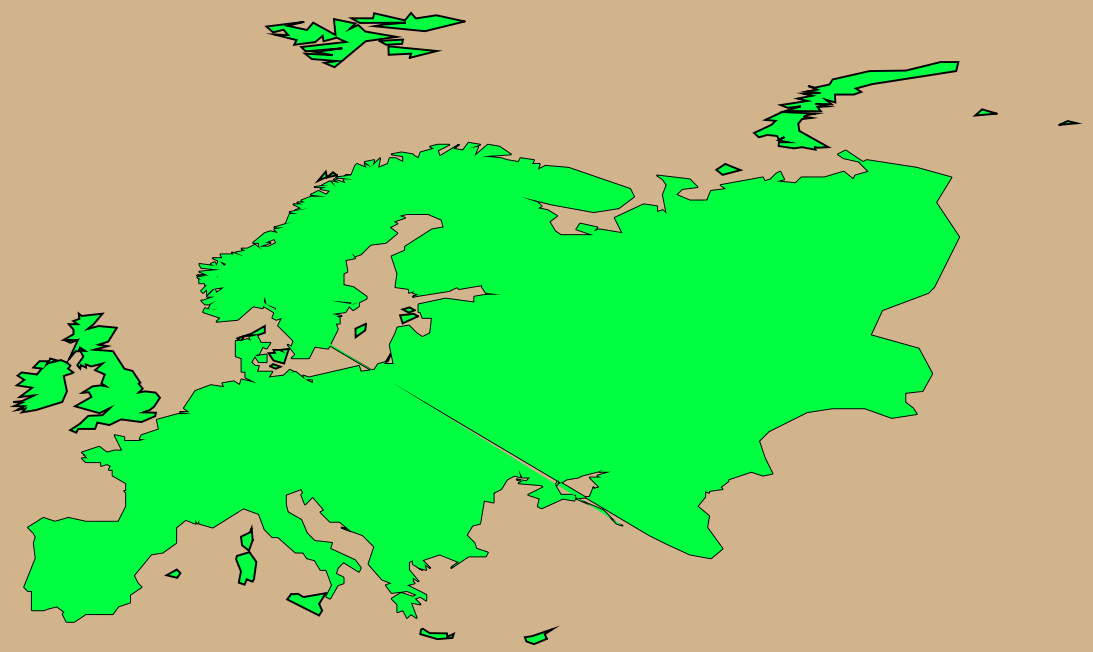

Pyrenejský Apeninský Skandinávský Balkánský

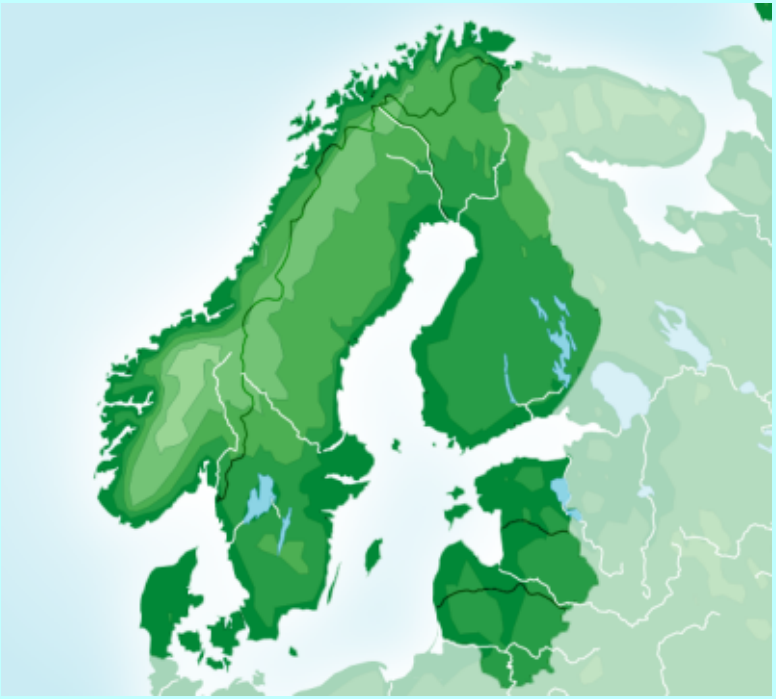

Které státy se nacházejí na Skandinávském poloostrově ?

Dopiš jejich názvy.

řešení:

Skandinávský poloostrov

Švédsko

Norsko

Finsko - částečně

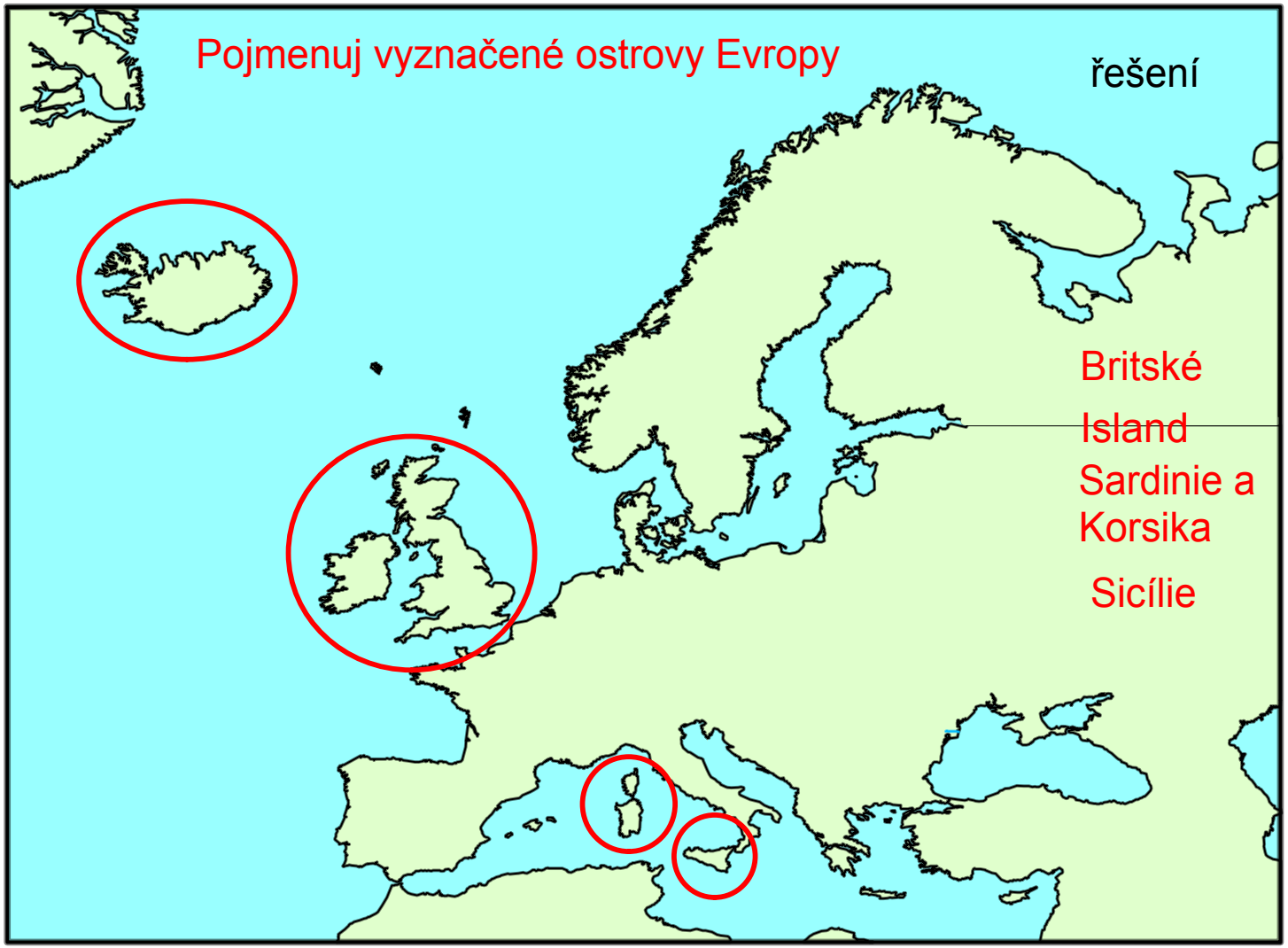
Pojmenuj vyznačené ostrovy Evropy
řešení
Britské
Island
Sardinie a
Korsika
Sicílie

Ke kolečkům přiřaď správné názvy pohoří a nížin

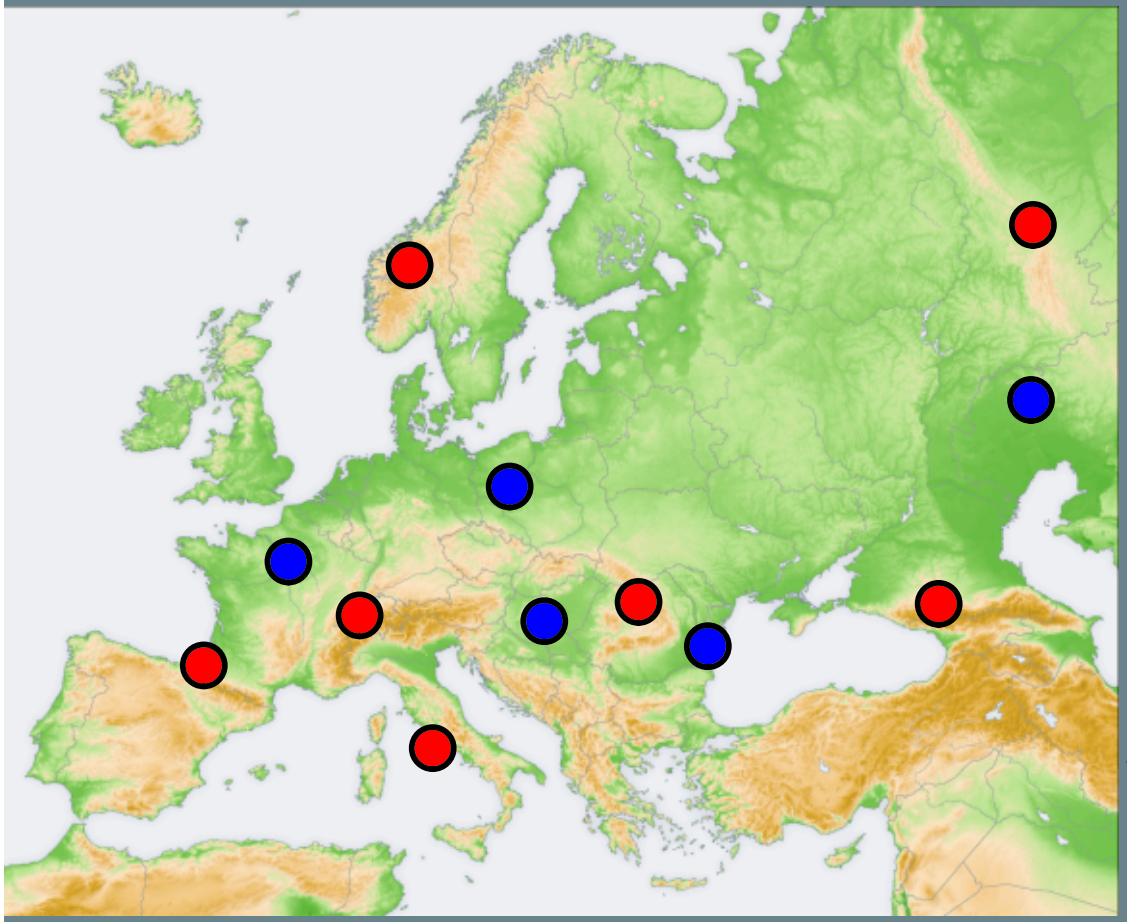

Skandinávské pohoří

Pyrenejské pohoří

Karparty

Apeninské pohoří

Alpy

Kavkaz

Ural

Východoevropská rovina

Valašská nížina

Francouzská nížina

Středoevropská nížina

Uherská nížina

DOPLŇ NEÚPLNÉ VĚTY

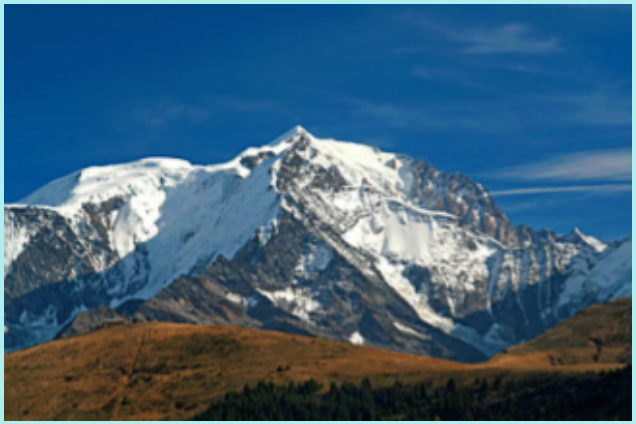

Povrch Evropy tvoří převážně

Nejvyšší hora Evropy je ,leží v pohoří ,

ve státě

Mont Blanc

Vyhledej v mapě jeho výšku

Zařaď do mapky tyto řeky

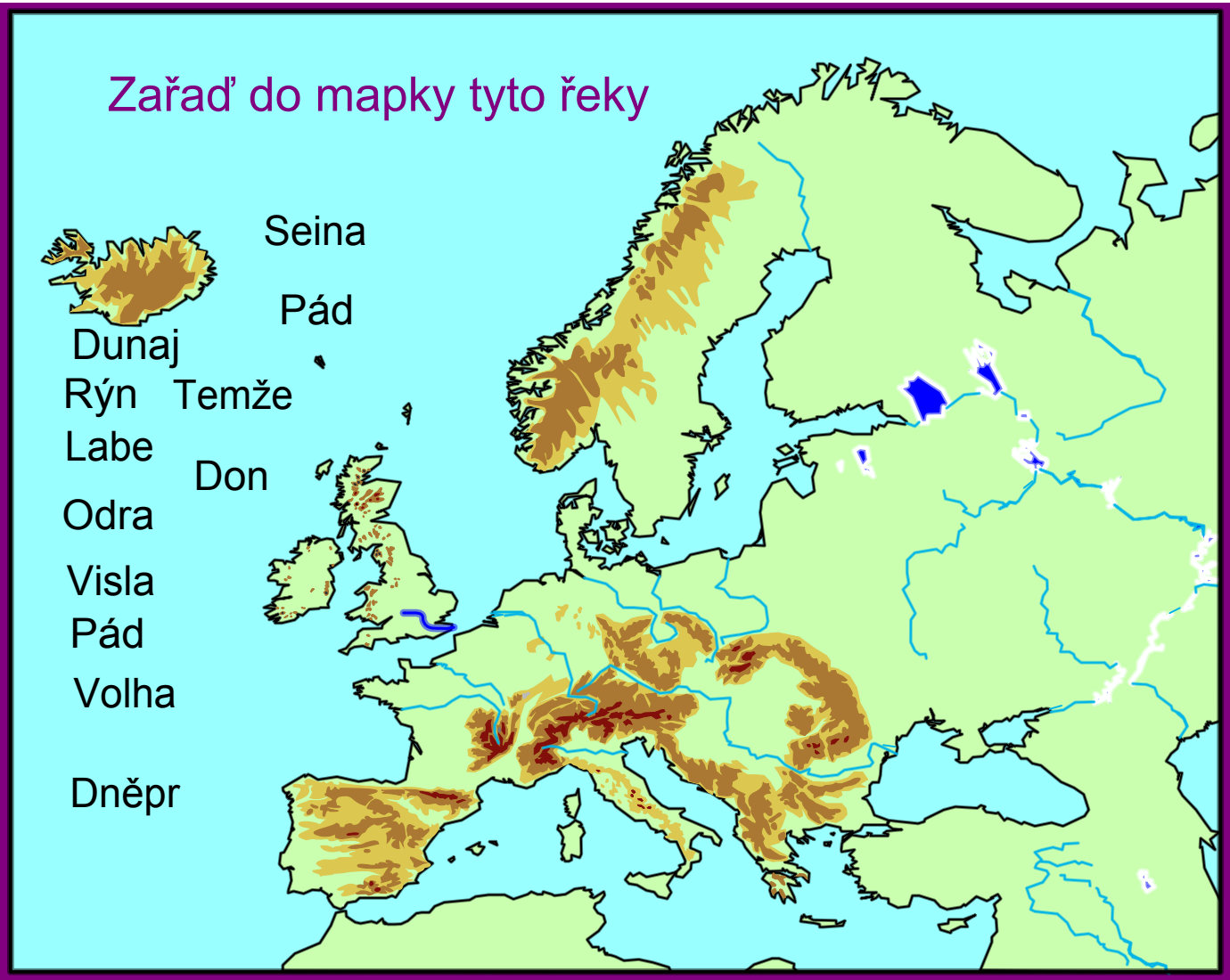

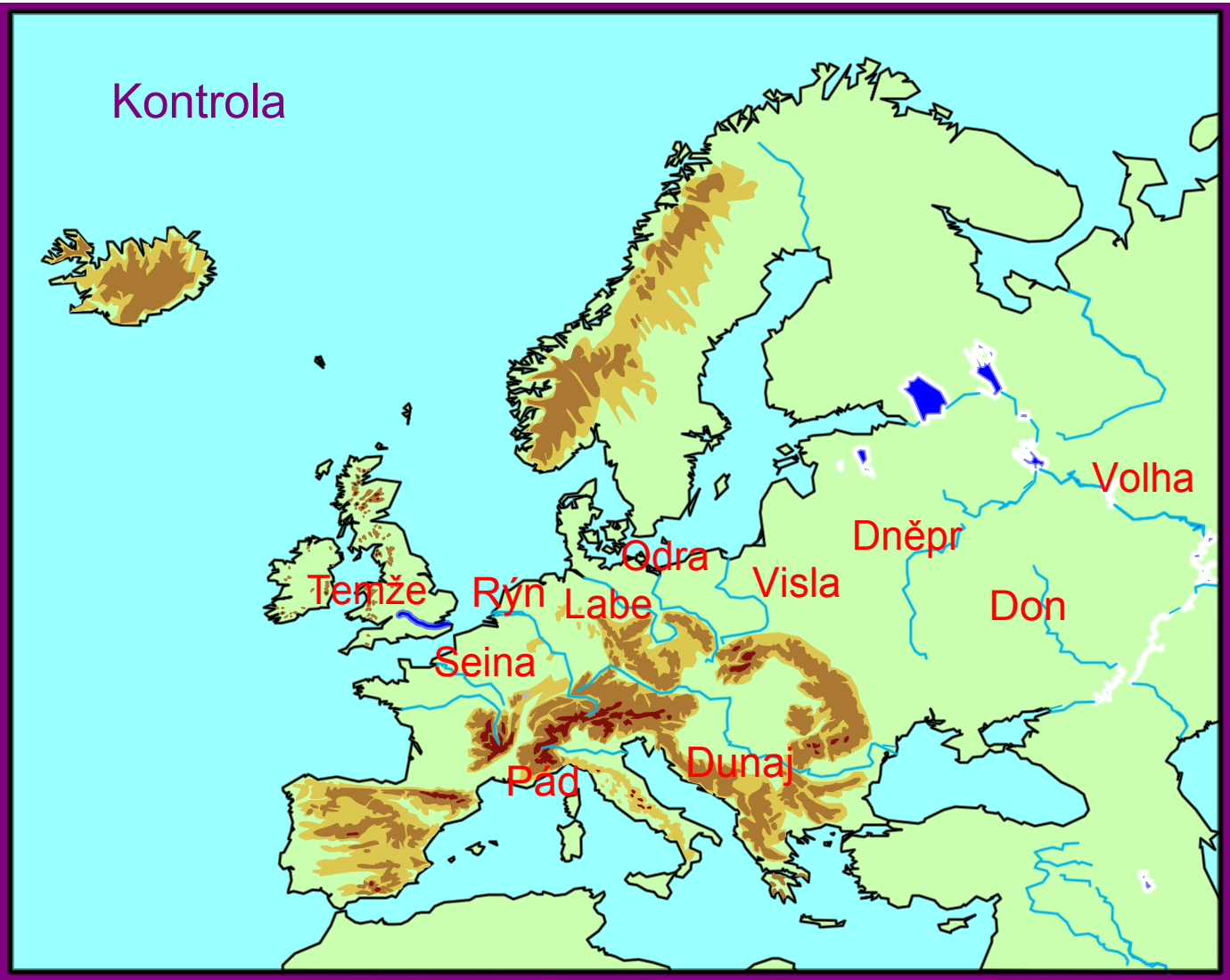
Kontrola
Volha
Dněpr
Odra
Temže
Rýn
Labe
Visla
Don
Seina
Dunaj
Pád

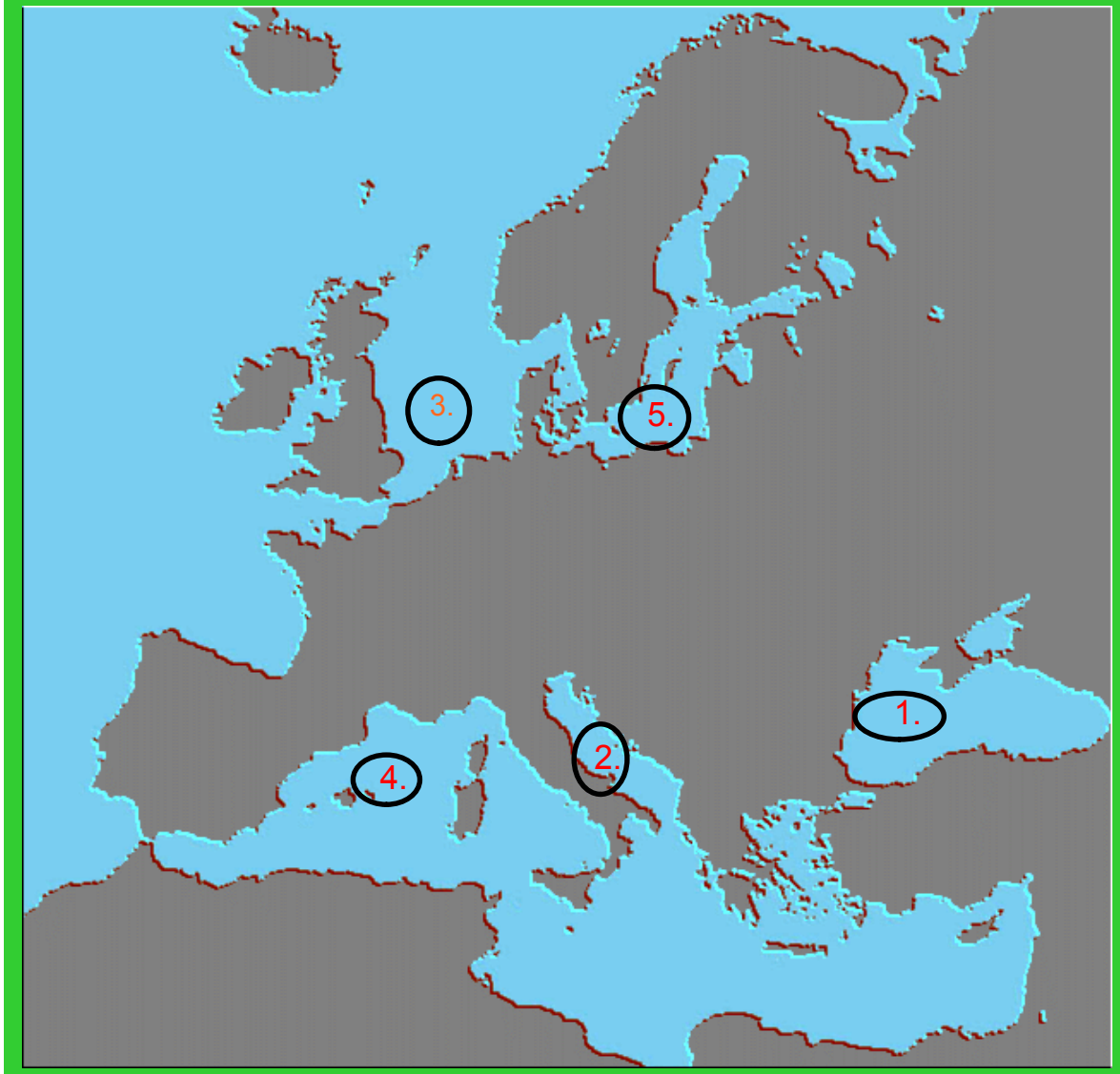

Pojmenuj čísly označená moře

řešení :

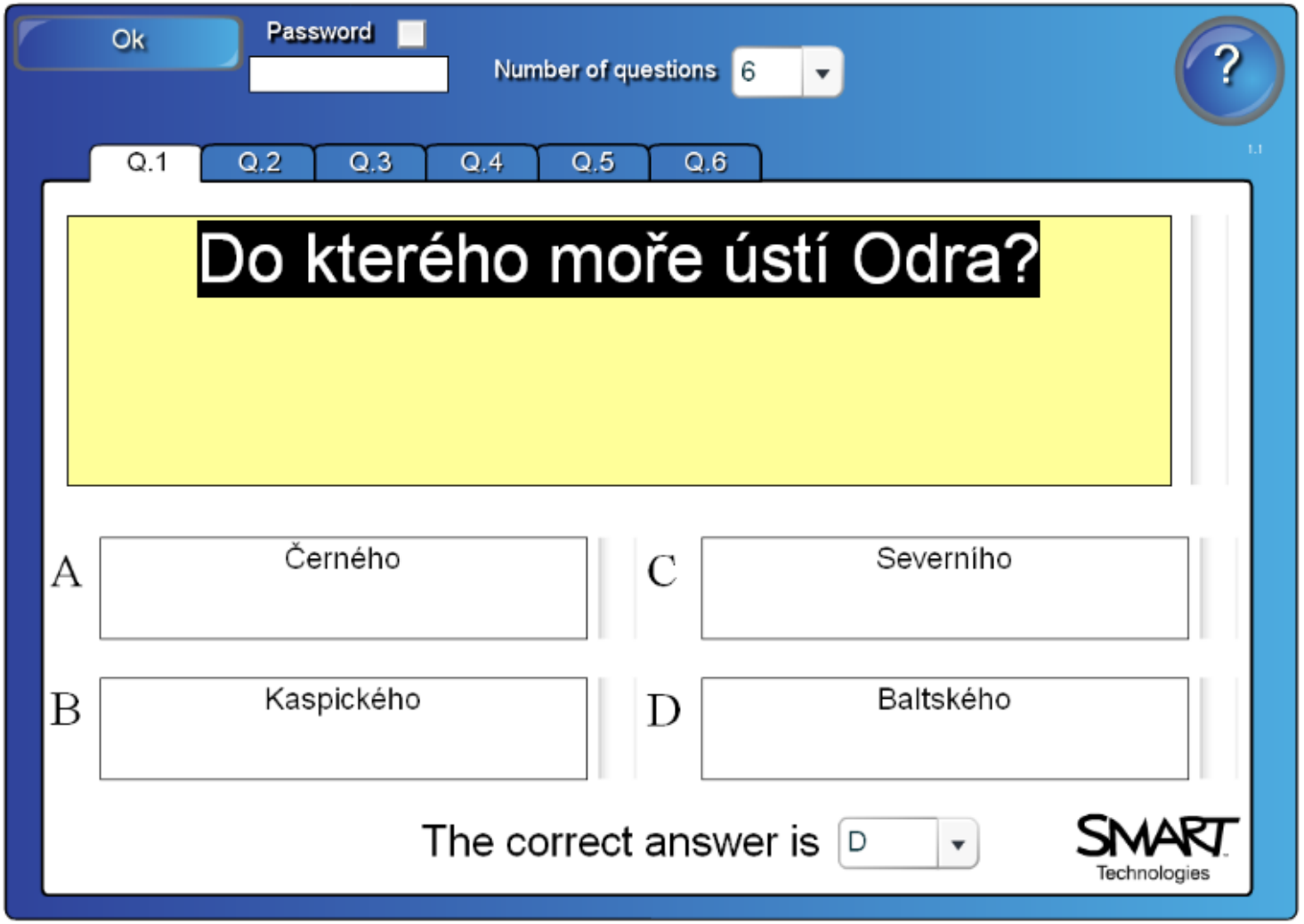
Ok
Password
Number of questions
6
?
Q.1
Q.2
Q.3
Q.4
Q.5
Q.6
Do kterého moře ústí Odra?
A
Černého
C
Severního
B
Kaspického
D
Baltského
The correct answer is
D
SMART
Technologies

KŘÍŽOVKA - tajenka je pohoří Evropy

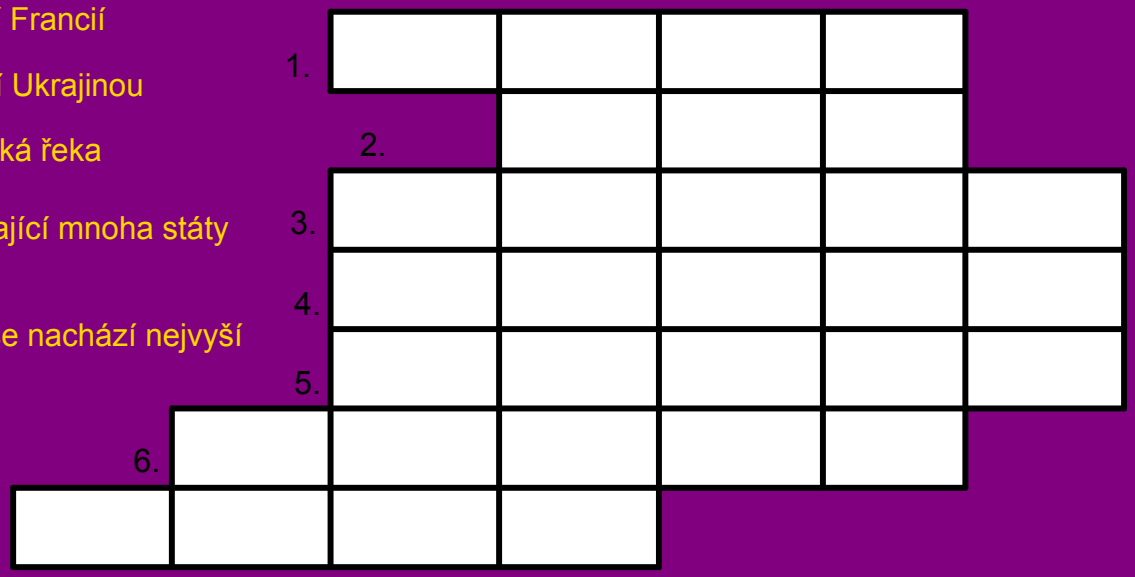

1. Řeka ústící do Severního moře, protékající ČR

2. Řeka, která teče severní Itálií

3. Řeka tekoucí Francií

4. Řeka tekoucí Ukrajinou

5. Nejdelší polská řeka

6. Řeka protékající mnoha státy Evropy

7. Pohoří, kde se nachází nejvyší hora Evropy

KŘÍŽOVKA - kontrola

		L	A	B	E	
			P	Á	D	
		S	E	I	N	A
		D	N	Ě	P	R
		V	I	S	L	A
	D	U	N	A	J	
A	L	P	Y			

Použité zdroje :

Aplikace SMART Notebook Version 10.0.631.3 17:15:24 Sep 30 2009

Mont Blanc - snímek číslo 9 :
Obrázek dostupný pod licencí Creative Commons – Julius Silver, 3.0 Unported na
http://cs.wikipedia.org/wiki/Soubor:Mont_Blanc_oct_2004.JPG